Mengen bis 100

Wie viele Punkte siehst du?

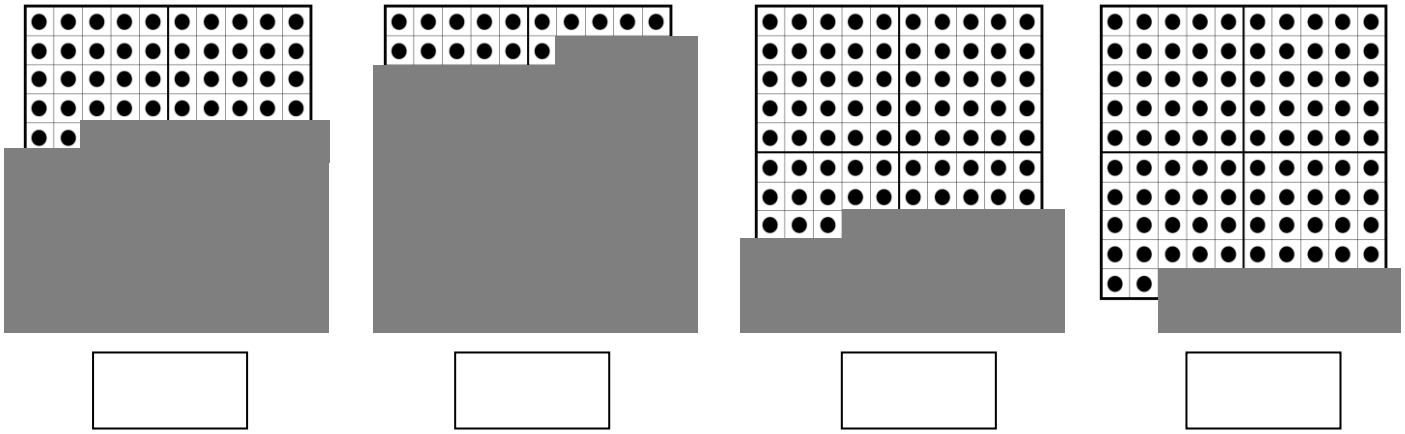

Markiere die Anzahl der Punkte rot.

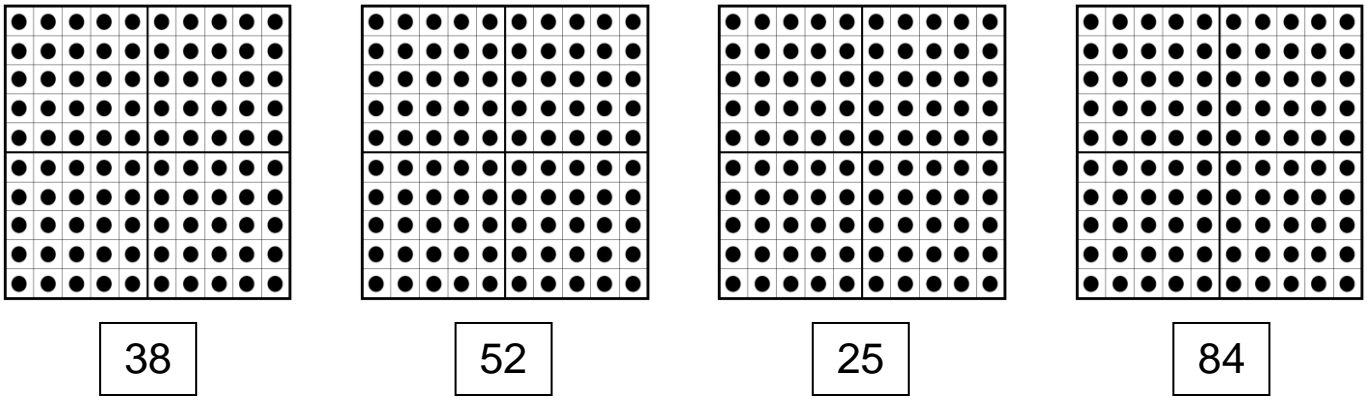

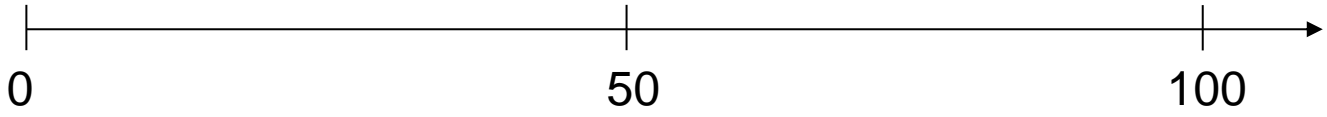

Verbinde die Zahlen ungefähr.

20 5 45 30 75 60 80 99

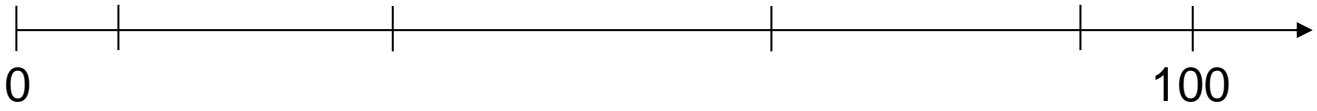

Welche Zahlen könnten es sein?

Zeichne auf der Rückseite selbst mehrere Zahlenstrahle.
Schreibe an den Anfang die Null und an das Ende eine Zehnerzahl.
Markiere die Mitte und schreibe die richtige Zahl dazu.